Nom : _____ Date : _____

FICHE 4

# Les solides

**1** **Dessine le développement des solides donnés, puis écris leur nom.**

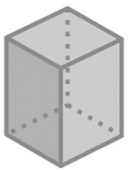

_____

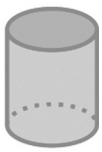

_____

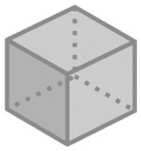

_____

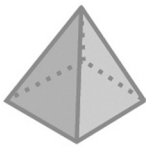

_____

© ERPI Reproduction et modifications autorisées.